.....	.....	.....
Imię i nazwisko	Data	Klasa

Karta pracy nr 1

1.

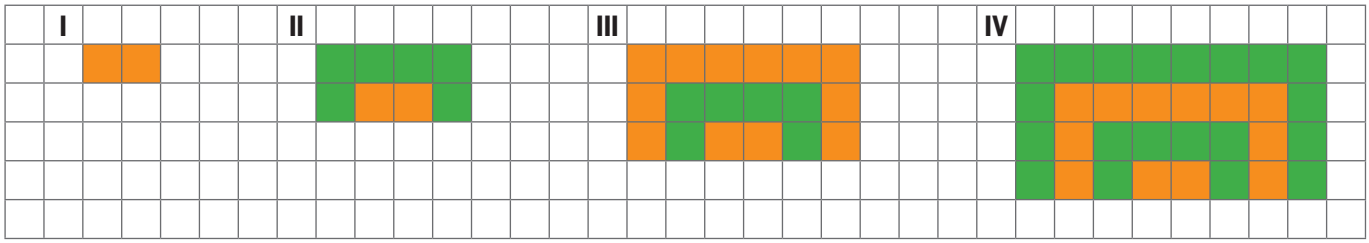

Przyjrzyj się rysunkowi.

$1 = 2 \cdot 1$ $2 + 6 = 2 \cdot 4 = 8$ $2 + 6 + 10 = 2 \cdot 9 = 18$ $2 + 6 + 10 + 14 = 2 \cdot 16 = 32$

Narysuj figurę V z tej serii i podpisz ją.

2.

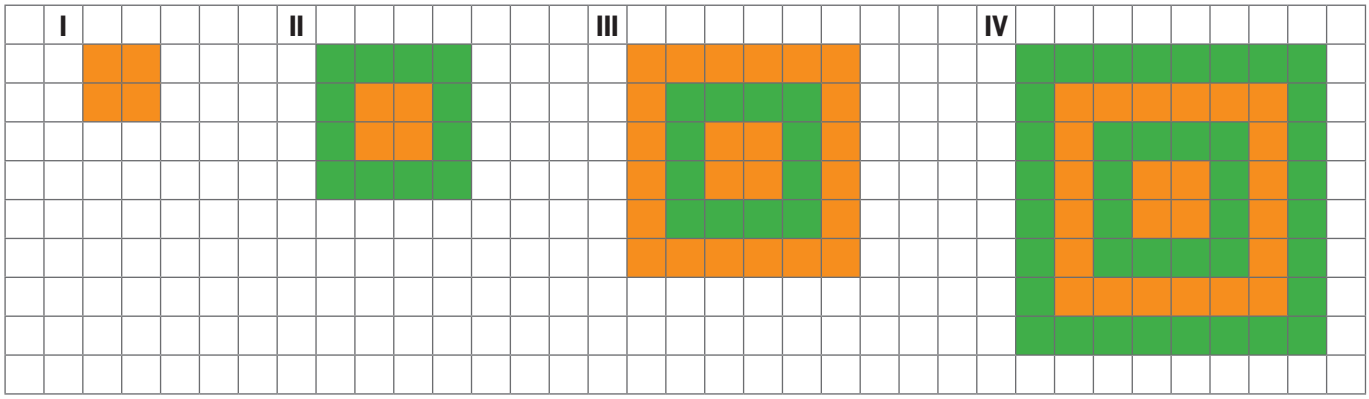

Przyjrzyj się rysunkowi.

$4 = 4$ $4 + 12 = 16$ $4 + 12 + 20 = 36$ $4 + 12 + 20 + 28 = 64$

Narysuj figurę V z tej serii i podpisz ją.

© Copyright by Wydawnictwa Szkolne i Pedagogiczne sp. z o.o., Warszawa 2016

3.

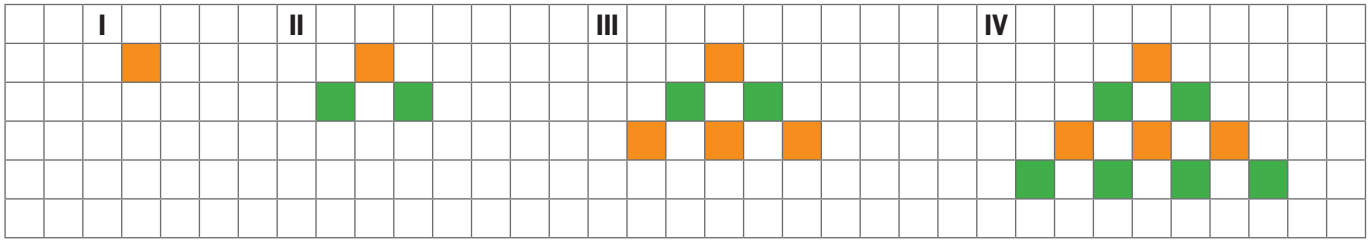

Przyjrzyj się rysunkowi.

1 = 1 1 + 2 = 3 1 + 2 + 3 = 6 1 + 2 + 3 + 4 = 10

Narysuj figury V i VI z tej serii i podpisz ją.

4.

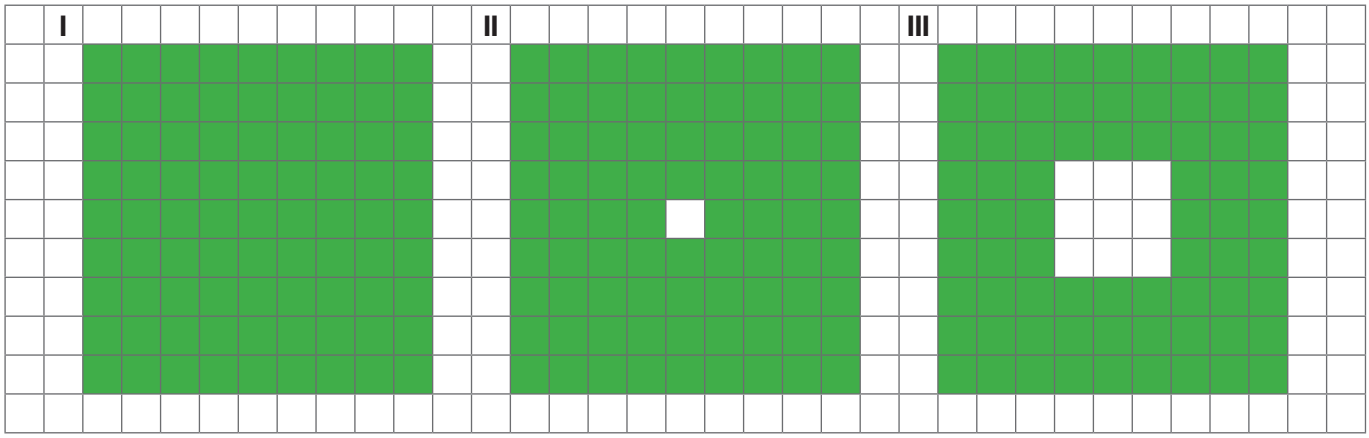

Przyjrzyj się rysunkowi. Podpisz figury.

64 = 64 _____ _____

Narysuj kolejne figury z tej serii i podpisz je.

© Copyright by Wydawnictwa Szkolne i Pedagogiczne sp. z o.o., Warszawa 2016